בס"ד

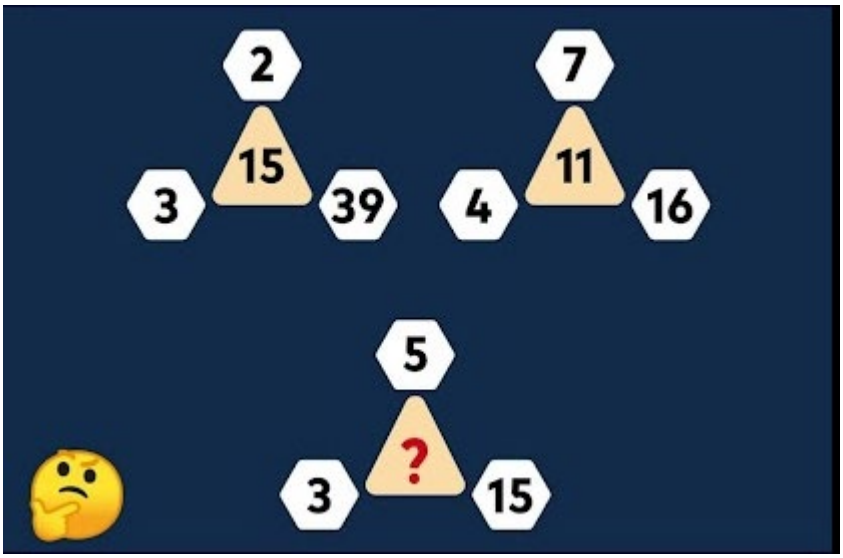

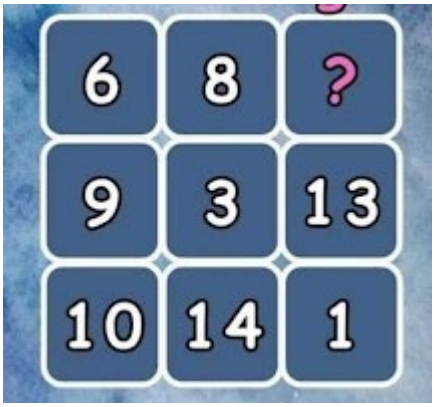

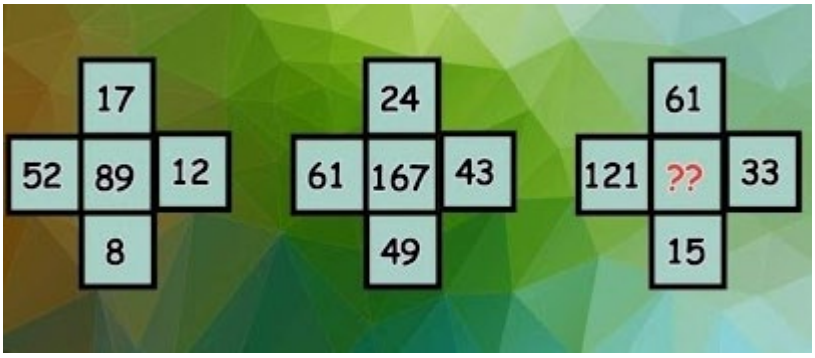

בתחרות "חידת השבוע" בשלב הראשון יש שלוש חידות (לא קשורות אחת לשנייה). בכל אחת מהן צריך לגלות את המספר שמסומן בסימן שאלה.

תחרות "אתגר השבוע"

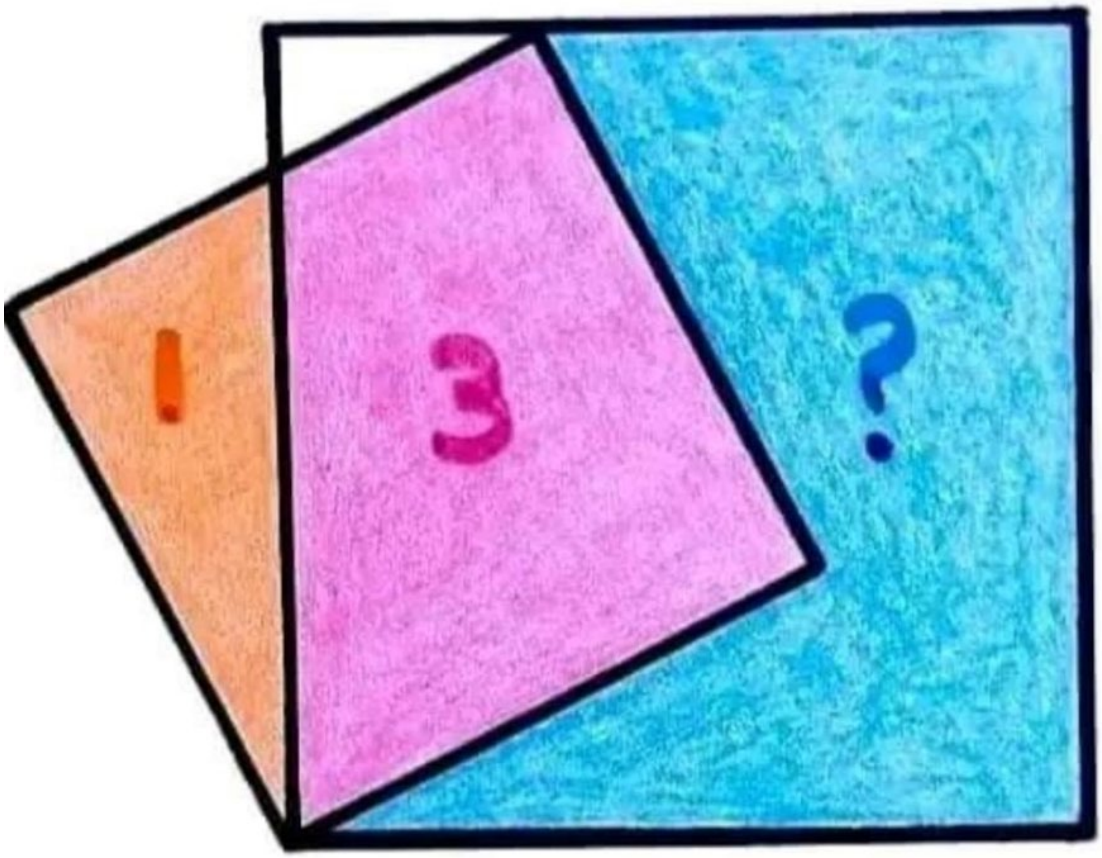

על השרטוט מתוארים שני ריבועים. ידוע ששטח הכתום שווה ל 1 ושטח הוורוד שווה ל 3. למה שווה השטח הכחול?